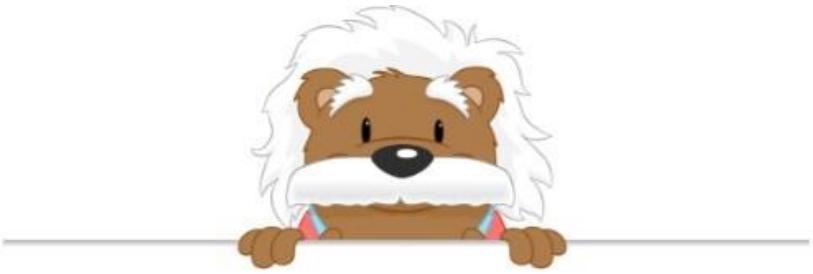

Opérations sur les nombres mixtes

Additionne ces nombres mixtes en t'aidant du dessin.

$2\frac{6}{8} + 3\frac{1}{8} =$

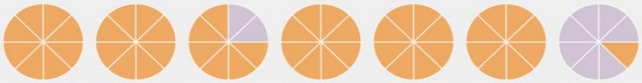

$3\frac{1}{3} + 1\frac{1}{3} =$

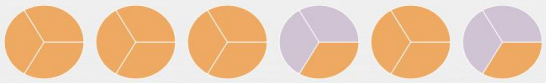

$4\frac{1}{3} + 2\frac{1}{3} =$

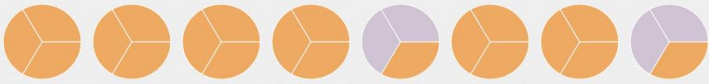

$3\frac{3}{5} + 2\frac{1}{5} =$

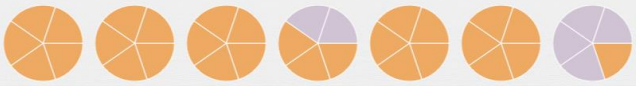

$2\frac{2}{4} + 2\frac{1}{4} =$

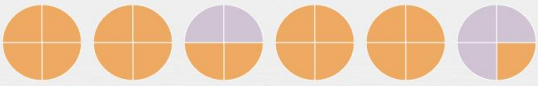

$4\frac{5}{7} + 2\frac{1}{7} =$

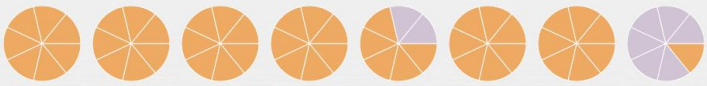