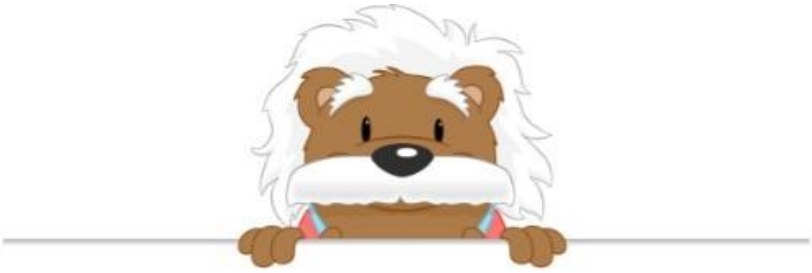

Le cercle

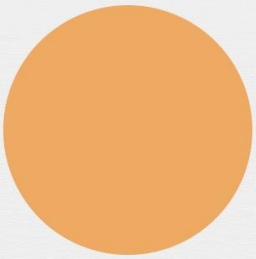

A quoi correspond la partie orange ? Entoure la bonne réponse.

- le diamètre
- le rayon
- un cercle
- un disque

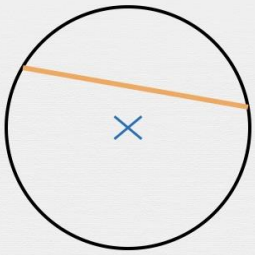

- un arc de cercle
- une corde
- le centre
- un disque

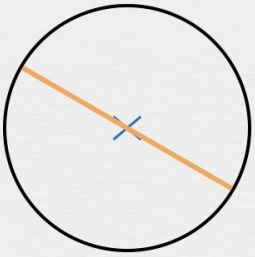

- une corde
- un disque
- le diamètre
- un arc de cercle

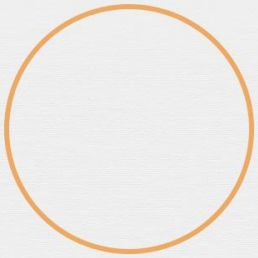

- un disque
- un cercle
- un arc de cercle
- le centre

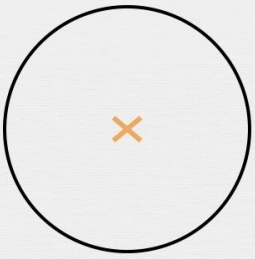

- une corde
- le diamètre
- le centre
- un arc de cercle

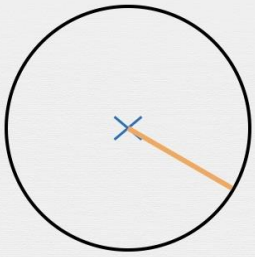

- le diamètre
- un disque
- le rayon
- une corde

myBlee Math