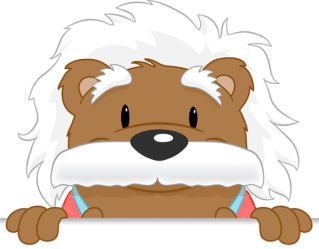

Aires et périmètres

Combien la figure fait-elle d'unités carrées ?

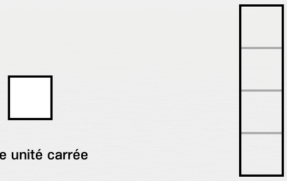

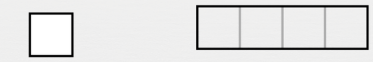

une unité carrée

Aire = unités carrées

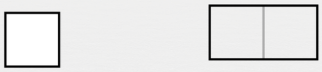

une unité carrée

Aire = unités carrées

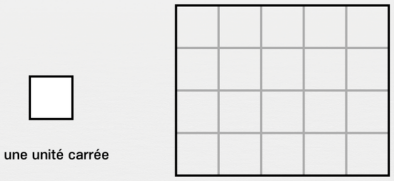

une unité carrée

Aire = unités carrées

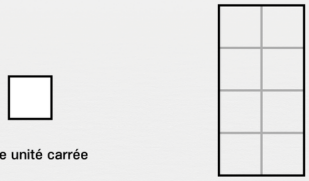

une unité carrée

Aire = unités carrées

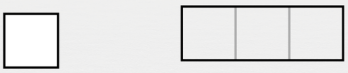

une unité carrée

Aire = unités carrées

une unité carrée

Aire = unités carrées