Multiplier un nombre par une fraction

Complète la phrase en t'aidant du dessin.

$\frac{1}{2}$ de 2 crayons c'est _____ crayon.

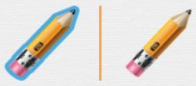

$\frac{1}{3}$ de 3 crayons c'est _____ crayon.

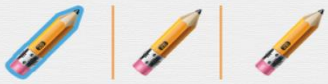

$\frac{1}{3}$ de 9 pommes c'est _____ pommes.

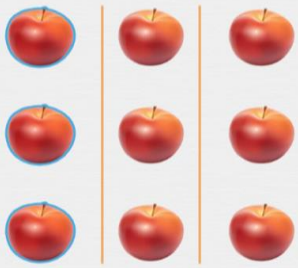

$\frac{1}{2}$ de 10 pommes c'est _____ pommes.

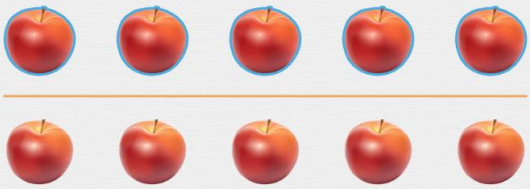

$\frac{1}{2}$ de 4 bonbons c'est _____ bonbons.

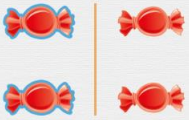

$\frac{1}{2}$ de 6 bonbons c'est _____ bonbons.

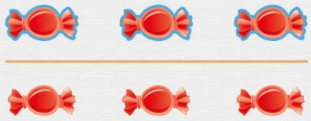

myBlee Math